דף עבודה בחשבון לכיתה ח

חקירת פונקציה לפי משוואה

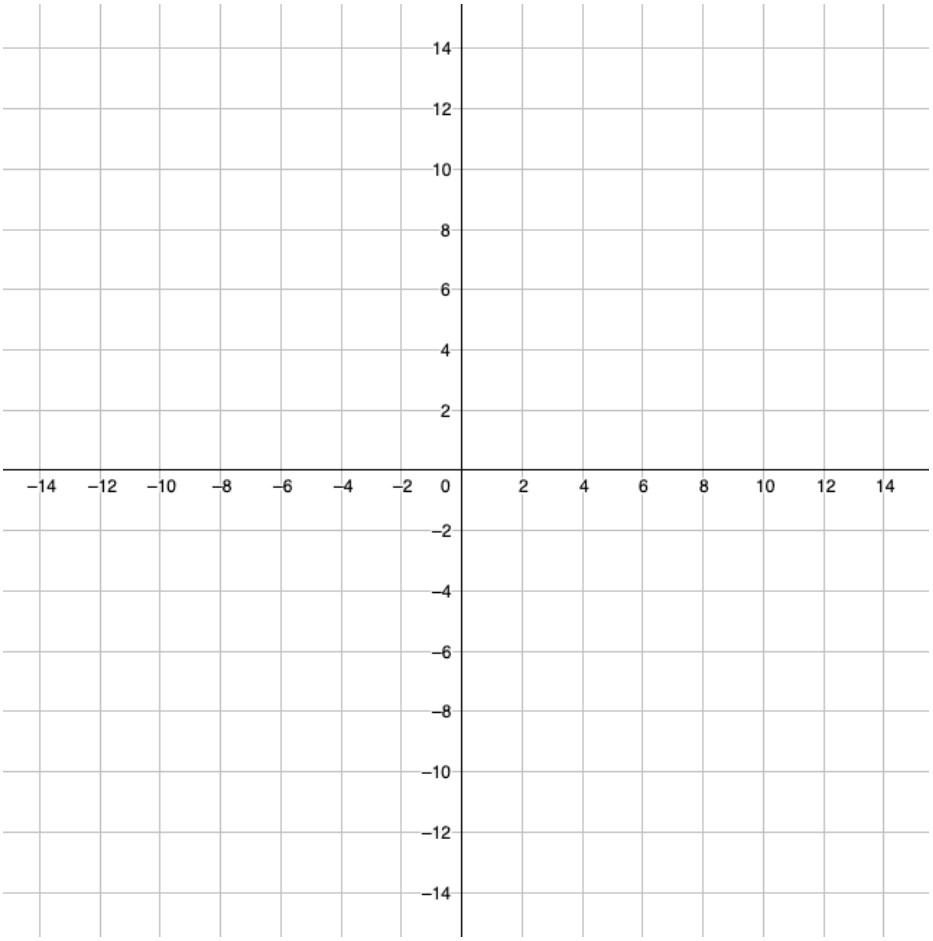

נתונה הפונקציה $f(x) = x - 3$

1. מלאו את הטבלה בחמישה ערכים מתוך הפונקציה
2. מהו קצב ההשתנות של הפונקציה?
3. שרטטו את גרף הפונקציה
4. מצאו את הערך של x עבורה $f(x) = 0$ בעזרת חישוב וסמנו אותה על הגרף
5. מה ערך הפונקציה עבור $x = 0$

x					
$f(x)$					

© כל הזכויות שמורות לאתר קרנפים karnafim.co.il | אין להפיץ, להעתיק, למכור או לעשות שימוש בתוכן ללא אישור
במידה ומצאתם טעויות מכל סוג שהן, נשמח שתשלחו לנו דיווח על מנת שנוכל לתקן. ט.ל.ח.

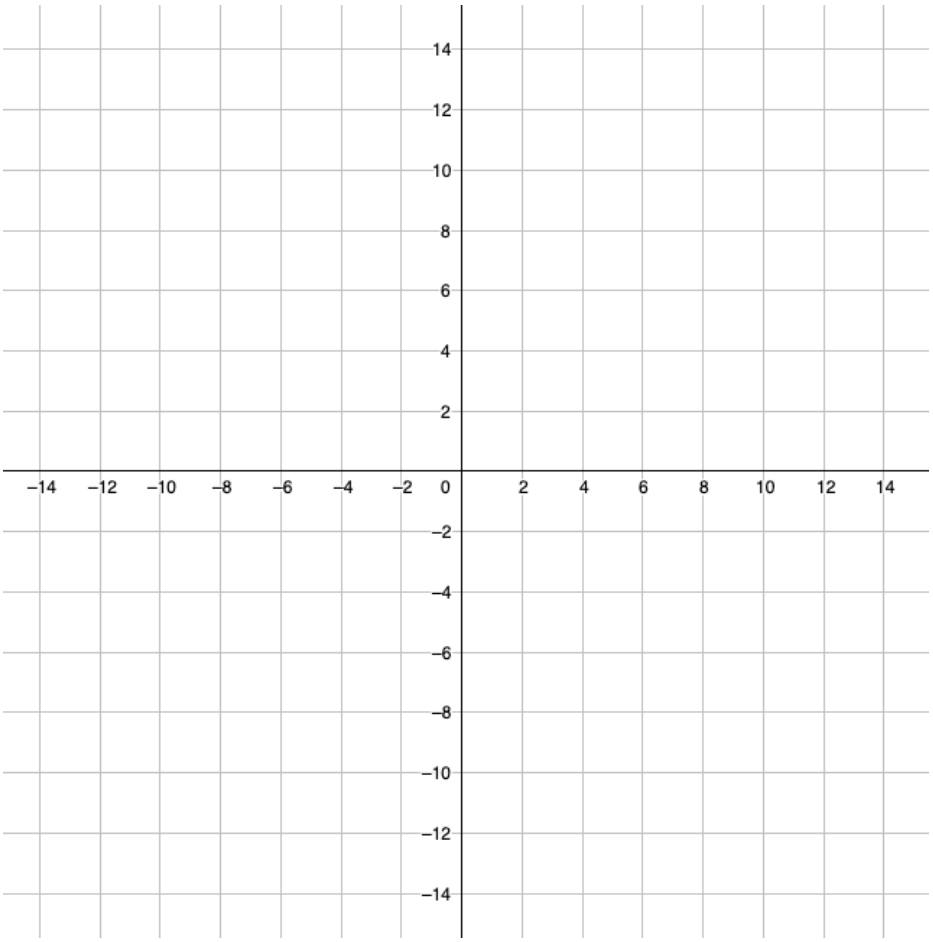

נתונה הפונקציה $f(x) =- 4x + 8$

1. מלאו את הטבלה בחמישה ערכים מתוך הפונקציה
2. מהו קצב ההשתנות של הפונקציה?
3. שרטטו את גרף הפונקציה
4. מצאו את הערך של x עבורה $f(x) = 0$ בעזרת חישוב וסמנו אותה על הגרף
5. מה ערך הפונקציה עבור $x = 0$

x					
$f(x)$					

© כל הזכויות שמורות לאתר קרנפים karnafim.co.il | אין להפיץ, להעתיק, למכור או לעשות שימוש בתוכן ללא אישור
במידה ומצאתם טעויות מכל סוג שהן, נשמח שתשלחו לנו דיווח על מנת שנוכל לתקן. ט.ל.ח.

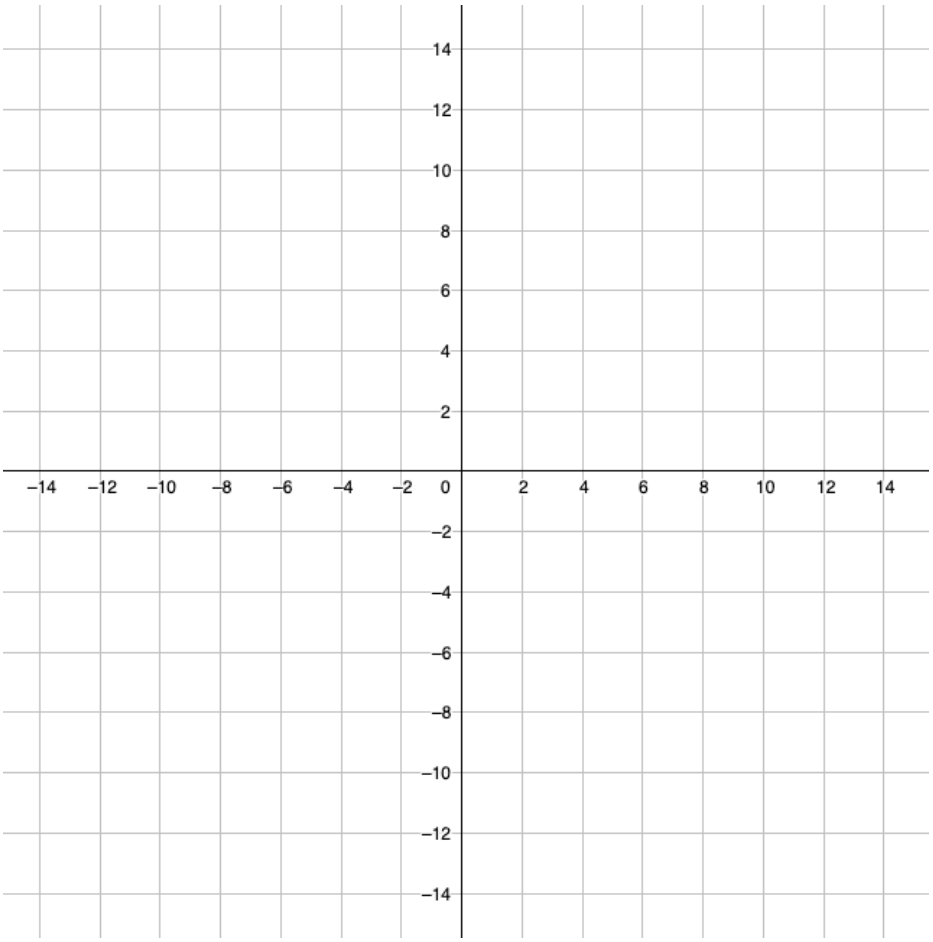

נתונה הפונקציה $f(x) = 2x + 1$

1. מלאו את הטבלה בחמישה ערכים מתוך הפונקציה
2. מהו קצב ההשתנות של הפונקציה?
3. שרטטו את גרף הפונקציה
4. מצאו את הערך של x עבורה $f(x) = 0$ בעזרת חישוב וסמנו אותה על הגרף
5. מה ערך הפונקציה עבור $x = 0$

x					
$f(x)$					

© כל הזכויות שמורות לאתר קרנפים karnafim.co.il | אין להפיץ, להעתיק, למכור או לעשות שימוש בתוכן ללא אישור
במידה ומצאתם טעויות מכל סוג שהן, נשמח שתשלחו לנו דיווח על מנת שנוכל לתקן. ט.ל.ח.

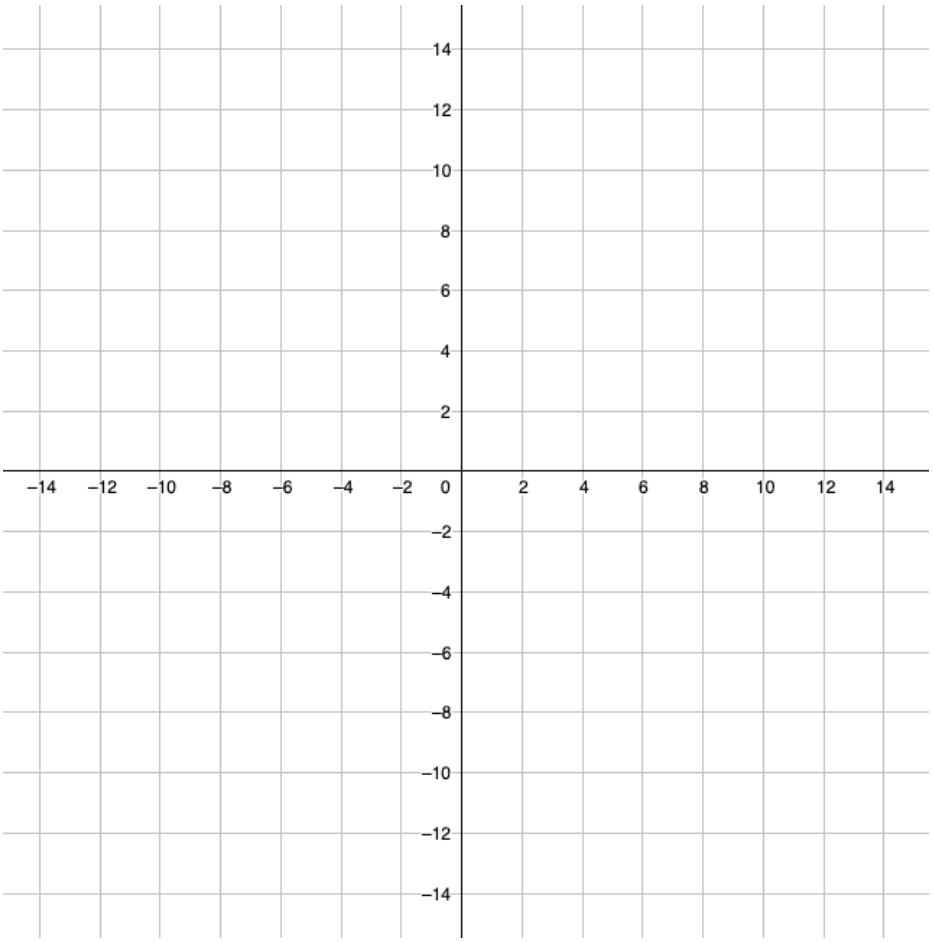

נתונה הפונקציה $f(x) =- 2x - 2$

6. מלאו את הטבלה בחמישה ערכים מתוך הפונקציה
7. מהו קצב ההשתנות של הפונקציה?
8. שרטטו את גרף הפונקציה
9. מצאו את הערך של x עבורה $f(x) = 0$ בעזרת חישוב וסמנו אותה על הגרף
10. מה ערך הפונקציה עבור $x = 0$

x					
$f(x)$					

© כל הזכויות שמורות לאתר קרנפים karnafim.co.il | אין להפיץ, להעתיק, למכור או לעשות שימוש בתוכן ללא אישור
במידה ומצאתם טעויות מכל סוג שהן, נשמח שתשלחו לנו דיווח על מנת שנוכל לתקן. ט.ל.ח.